第壹部分

(1)單一選擇題

說明：第1至38題為單一選擇題，每題均計分。每題選出最適當的選項，標示在答案卡上。每題答對得2分，答錯不倒扣。

1.

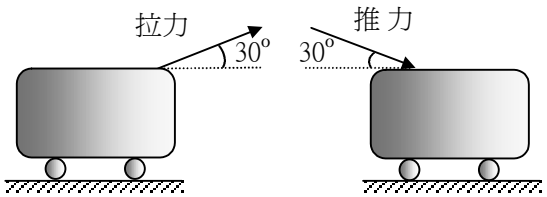

如下圖所示，在水平地面上，某人以斜向上拉或斜向下推的方式，使行李箱沿地面等速度移動，若拉力或推力與水平面的夾角皆為30°，行李箱與地面間的摩擦力分別為 $f_{拉}$ 和 $f_{推}$，則下列敘述何者正確？

(A) $f_{拉} < f_{推}$，斜向上拉會比斜向下推省力
(B) $f_{拉} < f_{推}$，斜向上拉會比斜向下推費力
(C) $f_{拉} > f_{推}$，斜向上拉會比斜向下推費力
(D) $f_{拉} > f_{推}$，斜向上拉會比斜向下推省力

2.

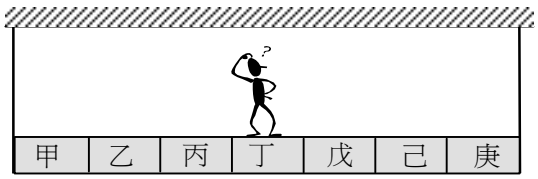

如下圖所示，用兩條不可伸縮的繩子，使一質量均勻分布的平台懸吊成水平，平台上甲至庚的每一區塊寬度都相同，平台和繩子的質量可忽略。若張三的體重為70公斤重，而每條繩子最多只能支持50公斤重，則張三站在平台上的哪些區塊是安全的？

(A) 只有丁
(B) 只有丙、丁、戊
(C) 只有乙、丙、丁、戊、己
(D) 所有區塊

3. 某人站在一面大磚牆前80公尺處，以木槌敲擊木塊，每當聽到磚牆反射的回聲時，立即再次敲擊。若第1次敲擊與第21次敲擊的時間間隔為10.0秒，則當時的聲速約為多少公尺/秒?

(A) 160　(B) 180　(C) 320　(D) 340　(E) 360

4. 溫度為100℃的水蒸氣所造成的燙傷，一般會比相同質量的100℃沸水來得嚴重，下列哪一選項最能合理解釋此現象？

(A) 水蒸氣導熱性比沸水良好
(B) 水蒸氣的密度小於沸水的密度
(C) 水蒸氣的比熱大於沸水的比熱
(D) 水蒸氣的分子比沸水的分子大
(E) 水蒸氣凝結時會釋出大量的凝結熱

5.

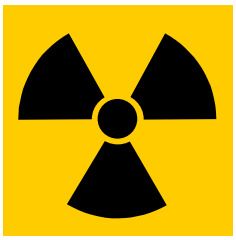

有些建築物，例如醫院，會在一些特定地區入口處的門板或牆壁上，張貼如下所示的圖案。此為國際通用的一個標誌，下列有關此標誌意義之敘述，何者正確？

(A) 此地區為發電機放置區
(B) 此地區有緊急逃生設備
(C) 此地區使用電風扇通風
(D) 此地區使用超聲波
(E) 此地區有放射源

6. 將一個一元小銅板貼在窗戶的玻璃上，用一隻眼睛看它，當它剛好將滿月的月亮完全遮住時，眼睛和銅板的距離約為220公分。已知銅板直徑約為2.0公分，月球直徑約為3.6×10^{3}公里，則月球與地球的距離約為多少公里？
(A) 4.0×10^{3} (B) 4.0×10^{5} (C) 4.0×10^{7} (D) 4.0×10^{9} (E) 4.0×10^{11}

7.

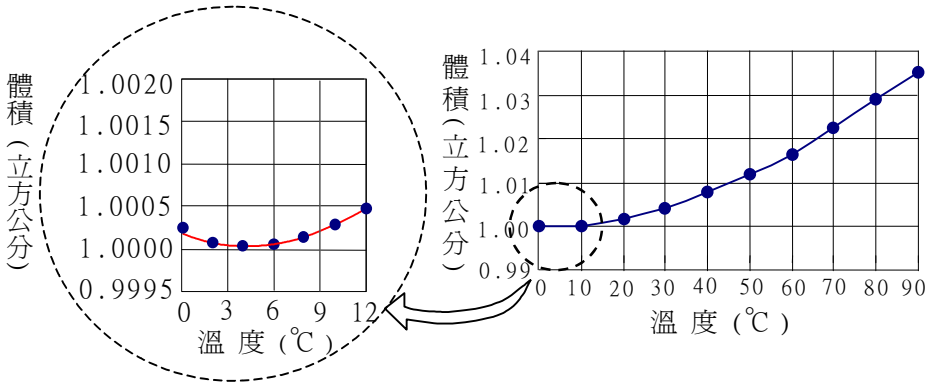

一克純水在不同溫度時的體積如下圖所示。若一溫度計，以純水取代水銀，利用水柱的高度來測量溫度，則下列何者為此純水溫度計可適用的溫度範圍？
(A) 0℃至10℃
(B) 0℃至100℃
(C) 2℃至10℃
(D) 2℃至90℃
(E) 10℃至90℃

8.

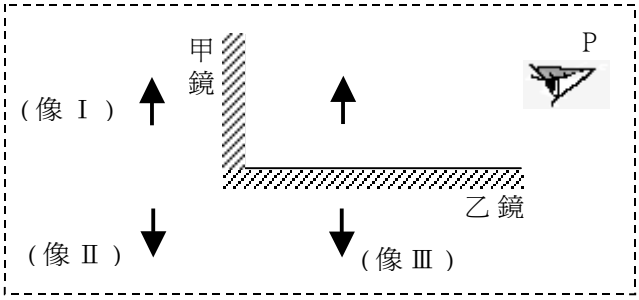

甲、乙兩個平面鏡相交成直角，一物↑ 位於鏡前，此物經平面鏡反射後的成像情形如下圖所示，三個虛像分別以像Ⅰ、像Ⅱ、像Ⅲ表示。若眼睛自P處望向乙鏡，則總共能看見哪幾個像出現在乙鏡中？
(A) 像Ⅰ、像Ⅱ、像Ⅲ
(B) 像Ⅱ、像Ⅲ
(C) 像Ⅰ
(D) 像Ⅱ
(E) 像Ⅲ

9. 我們最常使用下列哪一種方法來測量地殼的厚度？
(A) 雷達測距 (B) 聲波回音 (C) 地下鑽井 (D) 地震波波速變化

10. 將下列甲至戊五個地質時代，依老到新的順序重新排列，其正確順序為何？
甲、寒武紀 乙、第三紀 丙、二疊紀 丁、第四紀 戊、侏羅紀
(A) 甲乙丙丁戊 (B) 甲丙乙丁戊 (C) 甲丙戊乙丁 (D) 甲丙戊丁乙 (E) 甲戊丙丁乙

11. 海浪和洋流不斷攪動海水接近表面的一層，使得此層上下海水的一些物理性質混合均勻，故稱它為混合層。下列何者<u>不會</u>因混合而達到均勻？
(A) 海水壓力 (B) 海水鹽度 (C) 海水溫度 (D) 海水密度

12. 下列有關亞洲季風的描述，何者正確？
(A) 夏季季風盛行時，通常海洋為高氣壓區，亞洲大陸為低氣壓區
(B) 冬季季風的風向主要從海洋吹向亞洲大陸
(C) 季風持續的時間較海、陸風短暫
(D) 季風涵蓋的範圍較海、陸風小

13.

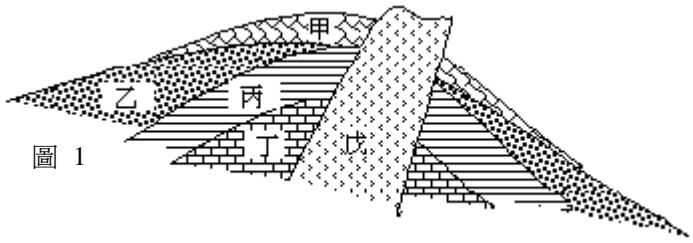

圖 1

圖1是一處岩層的地質剖面圖，其中甲、乙、丙、丁分別代表四種不同沉積岩地層，戊代表火成岩脈。依照被截切的地層比截切者較早形成的原理，下列何者最晚形成？
(A) 甲
(B) 乙
(C) 丙
(D) 丁
(E) 戊

14. 下列哪一類岩石覆蓋地球表面積最廣？
(A) 火山岩　(B) 沉積岩　(C) 變質岩　(D) 深成岩

15. 下列三種變質岩，依變質程度由低到高之正確排列順序為何？
(A) 板岩、片麻岩、片岩　(B) 板岩、片岩、片麻岩　(C) 片岩、片麻岩、板岩
(D) 片岩、板岩、片麻岩　(E) 片麻岩、板岩、片岩

16. 小明為了要攀登附近的勝利峰而準備地形圖，勝利峰的剖面圖如圖2所示。下列各圖中最外圈的等高線，高度均為零，而相鄰兩等高線的差距為200公尺，哪一張圖是勝利峰的正確等高線圖？

圖2

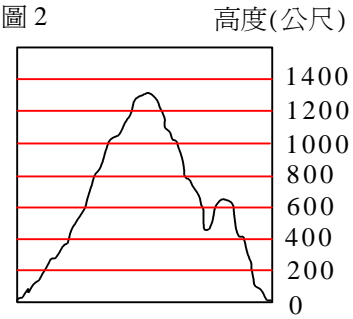

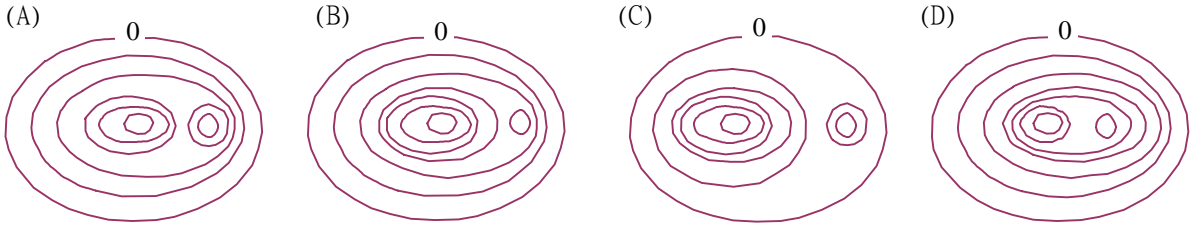

17. 下列關於葡萄糖的敘述，何者正確？
(A) 生物體中葡萄糖的氧化是放熱反應
(B) 果糖與葡萄糖的分子式不同，但是碳、氫、氧的原子數均相同
(C) 葡萄糖是碳原子與水分子結合成的化合物，所以稱為碳水化合物
(D) 葡萄糖是單糖，蔗糖是雙糖，所以葡萄糖的分子量是蔗糖的一半

18. 下列有關酸鹼的敘述，何者正確？
(A) 去離子水不含任何離子，所以完全不導電
(B) 檸檬汁與石灰水混合時會發生質子轉移的反應
(C) 檸檬汁太酸，可以藉加入糖分予以中和並減低酸度
(D) 稀釋後的檸檬汁中，其氫氧根離子濃度大於氫離子濃度

19. 煉油工業從原油分出各種的成分，主要是利用油料何種物理性質的差異？
(A) 顏色　(B) 沸點　(C) 熔點　(D) 密度

20-21題爲題組

在20-21題的圖中，以大灰球與小白球分別代表兩種不同的原子，回答第20-21題。

20.

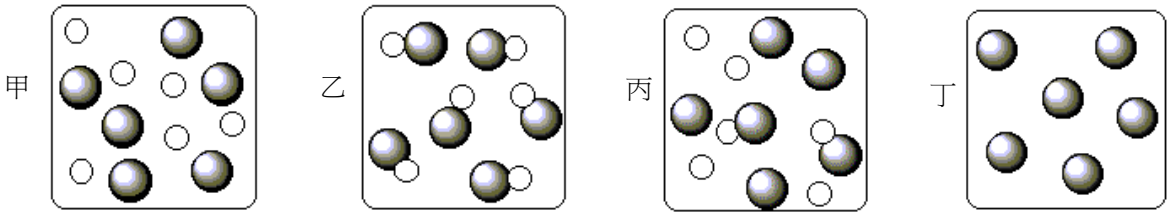

有關甲、乙、丙、丁四個圖所含的物質，下列的敘述，何者最合理？

(A) 甲圖中是化合物 (B) 乙圖中是混合物 (C) 丙圖中是純物質 (D) 丁圖中是元素

21.

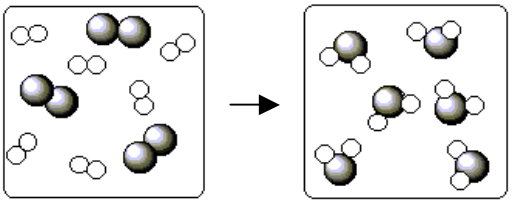

下列的方程式，何者最適合描述下圖中的反應？

(A) $A_2 + B_2 \quad A_2B$
(B) $2A_2 + B_2 \quad 2A_2B$
(C) $3A_2 + 6B_2 \quad 6A_2B$
(D) $12A + 6B \quad 6A_2B$
(E) $6A_2 + 3B_2 \quad 6AB_2$

22-23題爲題組

在實驗室中可藉氯酸鉀分解反應製氧，藉碳酸鈣分解產生二氧化碳，汽車的安全氣囊則利用汽車遭強力撞擊時，引發三氮化鈉(NaN_3)瞬間分解，產生氮氣充滿氣囊，達到保護作用。三氮化鈉的分解反應爲$2NaN_{3(s)} \rightarrow 2Na_{(s)} + 3N_{2\,(g)}$，回答第22-23題。

22. 在常溫常壓下，若氮氣的莫耳體積是24.5升/莫耳，則13.0克的三氮化鈉(其分子之質量爲每莫耳65.0克)最多可以產生多少升的氮氣？

(A) 7.35 (B) 4.90 (C) 3.68 (D) 2.45 (E) 1.63

23. 在常溫常壓下，三氮化鈉分解會放出21.7千焦耳/莫耳的熱量，若此反應熱以ΔH表示，則下列敘述，何者正確?

(A) 三氮化鈉分解的熱化學反應式爲$2NaN_{3(s)} \rightarrow 2Na_{(s)} + 3N_{2\,(g)} + 43.4$千焦耳
(B) 三氮化鈉分解的熱化學反應式爲$2NaN_{3(s)} \rightarrow 2Na_{(s)} + 3N_{2\,(g)} + 21.7$千焦耳
(C) 三氮化鈉分解的熱化學反應式爲$2NaN_{3(s)} + 21.7$千焦耳$\rightarrow 2Na_{(s)} + 3N_{2\,(g)}$
(D) 三氮化鈉分解反應的反應熱ΔH = 21.7千焦耳/莫耳

24.

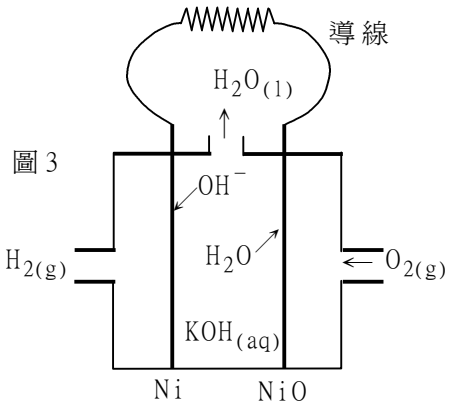

氫氧燃料電池是太空飛行的重要能量來源，圖3的燃料電池是以氫與氧爲反應物，氫氣在鎳(Ni)極與OH^-反應，氧氣在氧化鎳(NiO)極與水反應，反應的淨產物是水，氫氧化鉀水溶液爲電解液。根據化學電池的原理，下列有關此電池的敘述，何者正確?

(A) 氫氣是被H_2O還原，氫氣是被OH^-氧化
(B) 氧氣在陽極被還原，氫氣在陰極被氧化
(C) 電子在外電路的導線中，從氧化鎳極向鎳極移動
(D) 電池放電時，氫氧化鉀水溶液中的pH值會逐漸下降

25. 下列有關聚合物的敘述，何者正確？
(A) 纖維素與澱粉都是天然的聚合物
(B) 蛋白質與耐綸都是胺基酸的聚合物
(C) 蛋白質與耐綸都是由一種化合物聚合而成
(D) 人造絲(聚酯)與蠶絲都是碳、氫、氧組成的物質

26. 下列甲至丁四種基團中，哪兩種的組合適合作爲清潔劑？
甲、 $CH_3CH_2CO_2^-$　乙、 $CH_3(CH_2)_{11}CO_2^-$　丙、 Na^+　丁、 Cl^-
(A) 甲、丙　(B) 甲、丁　(C) 乙、丙　(D) 乙、丁

27. 小明在一個封閉的人工池塘中，調查到有多種浮游藻類，水生昆蟲如孑孓等，及青蛙、蛇、大肚魚、鯉魚、烏龜等動物，還有水蘊草、睡蓮、水蠟燭等開花植物。他每月定期進行調查，並持續做完一年，最後根據結果提出以下推論，其中何者錯誤？
(A) 調查發現有民眾放生烏龜，而使得大肚魚數量明顯下降，此爲競爭的結果
(B) 調查發現池岸邊出現其他禾草，而水蠟燭數量略有減少，此爲競爭的結果
(C) 少數生物雖有數量上的變化，此群集應可達到動態平衡
(D) 池塘中的各種生物構成一個食物網

28. 下列有關能量塔的敘述，何者正確？
(A) 食物鏈中每一消費層級的轉換過程中，會散失少部份的能量
(B) 能量在能量塔的流轉方式與碳循環中碳元素的流轉方式相似
(C) 生物量隨能量塔階層的增加而遞增10％，稱爲10％定律
(D) 食物鏈中的能量呈塔狀遞增

29. 造林時，在林木的生長早期，會刻意砍除其中一部分。此舉動的主要目的爲何？
(A) 避免林下陽光不足，影響其他伴生植物生長
(B) 砍除生病林木，避免疾病蔓延，影響生長
(C) 避免植株競爭土壤養分，影響生長
(D) 避免林木過多，管理照顧不易

30-31 題爲題組

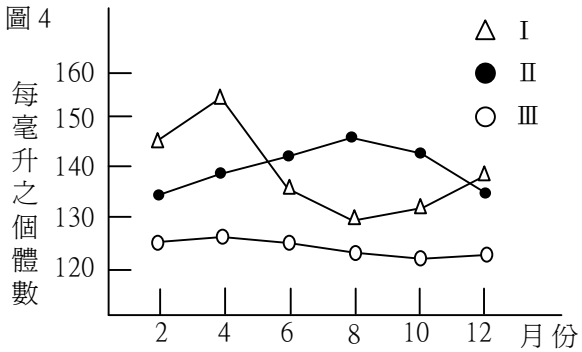

圖 4

圖 4 是台灣中部某水庫中三種矽藻族群的生長曲線圖，回答第30-31題。

30. 依據此生長曲線圖，下列敘述何者正確？
甲、水中營養鹽濃度在八月份最高
乙、八月水溫較高，最適宜三種矽藻生長
丙、三種矽藻對季節變化的反應各不相同
丁、四月時三種矽藻合計的總數量最高
(A) 甲丙　(B) 甲丁　(C) 乙丙　(D) 丙丁

31. 依據此生長曲線圖，下列何者爲最可能的合理推論？
(A) 矽藻 I 族群的變化大，主要是受該棲地的營養鹽含量的影響
(B) 矽藻 I 的個體數量下降的主要原因是競爭所致
(C) 矽藻 II 的最佳生長條件可能與水溫有關
(D) 矽藻 III 的族群穩定，是該棲地最優勢的物種

32. 下列有關生態系的敘述，何者正確？
(A) 以空間而言，相鄰兩生態系之間一般不具有連續性
(B) 一個生態系含生產者、消費者、分解者等生物及無機環境
(C) 食物網越複雜，自我調節能力就越小，生態平衡也越不易維持
(D) 一穩定的生態系中，各種生物間，以及生物與環境間呈靜態的平衡

33. 下列何者爲臺灣每一個國家公園都擁有的生態系？
甲、珊瑚礁生態系　乙、森林生態系　丙、河口生態系　丁、湖泊生態系

(A) 甲丙　(B) 乙丙　(C) 甲丁　(D) 乙丁

34. 下列有關碳、氮、磷、硫物質循環的敘述，何者正確？
(A) 硫是以含硫酸鹽的蛋白質爲植物體吸收
(B) 磷主要源自細菌分解生物體後的產物
(C) 氮是以固氮後之鹽類被植物體吸收
(D) 碳是以有機物質被生物體所利用

35.

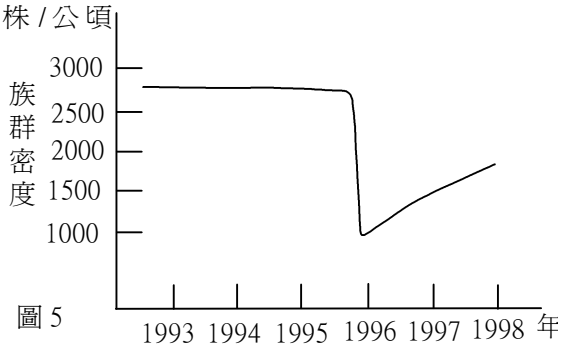

圖 5

圖 5 爲某植物在其棲地的族群密度變化曲線。下列何者爲最適當的推論？
(A) 此植物族群的驟減是因爲棲地遭火災
(B) 此植物族群的驟減是因爲外來種的競爭
(C) 此植物族群的驟減是因爲天敵遷入棲地
(D) 此植物族群的驟減是因爲養分來源終止

36. 下列敘述何者符合達爾文的天擇學說？
(A) 甜玉米被大量種植是因爲玉米粒味美好吃
(B) 鯨的附肢像鰭的形狀，此乃因爲長期在水中游泳而逐漸成型的
(C) 華斑蝶的族群得以繁衍是因其色彩鮮豔且具毒性，鳥類多敬而遠之
(D) 原爲偶蹄的始祖馬，演化成現今的單蹄馬，此爲長久在草原奔跑的結果

37. 下列有關生物在自然生態系中所扮演角色的敘述，何者<u>錯誤</u>？
(A) 土壤中的硝化細菌將銨鹽轉變成硝酸鹽，屬於分解者
(B) 紅樹林的招潮蟹撿食泥土中的碎屑，屬於清除者
(C) 非洲草原的野狗掠食野牛，屬於消費者
(D) 鳥巢蕨附生於樹幹上，屬於生產者

38.

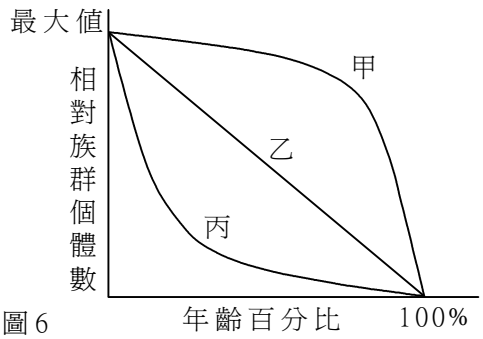

圖 6

圖 6 爲三種植物的生存曲線，下列何者爲最適當的推論？

選項	多年生木本	一年生草本	多年生草本
(A)	甲	乙	丙
(B)	丙	乙	甲
(C)	丙	甲	乙
(D)	甲	丙	乙

(2)多重選擇題

說明：第39至48題為多重選擇題，每題均計分。每題選出最適當的選項，標示在答案卡上。每題答對得2分，答錯不倒扣，未答者不給分。只錯一個可獲1分，錯兩個或兩個以上不給分。

39.

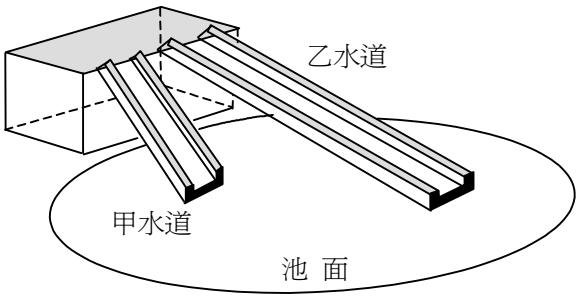

水上遊樂區的水池上面，架設有高度相等的甲和乙兩個斜面滑梯水道。有一小孩先後自甲、乙水道的頂端下滑入池，所花的時間分別為 t_a 和 t_b，剛入池時的速率分別為 v_a 和 v_b。若摩擦力可忽略，下列敘述何者正確？(應選二項)

(A) $t_a > t_b$
(B) $t_a = t_b$
(C) $t_a < t_b$
(D) $v_a > v_b$
(E) $v_a = v_b$
(F) $v_a < v_b$

40.

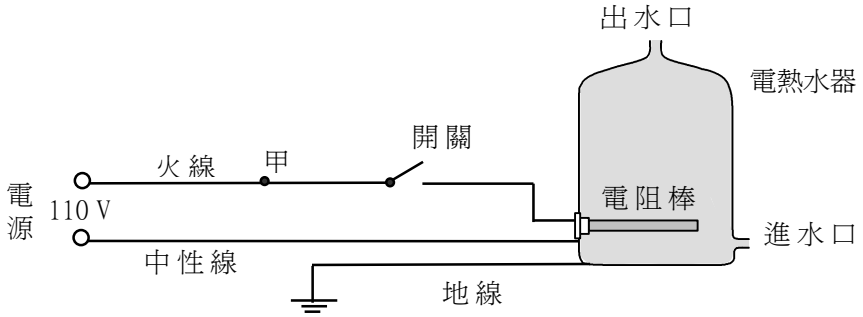

一個110 V、2000 W的電熱水器，以電線接至牆壁上的家用電源，其電路如下圖所示。電路上有一開關，使用時只需將開關按下，接通電路。下列有關此電路的敘述何者正確？(應選二項)

(A) 電線應使用規格為15 A的絕緣導線
(B) 電熱水器使用時，電阻棒每秒產生1000焦耳的熱
(C) 基於用電安全，加裝保險絲時，可串接於電路的甲處
(D) 開關接於火線，或接於中性線，都不會造成用電安全的疑慮
(E) 電熱水器因接有地線，即使漏電，碰觸到其外殼亦不會觸電

41.

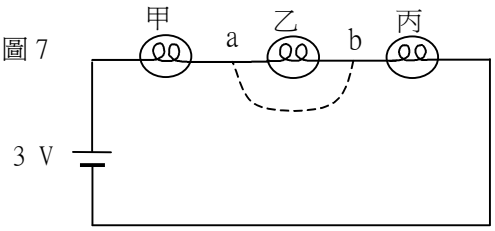

圖7

在圖7所示的電路中，若以一條粗銅線連接a點和b點(圖中虛線)，則下列敘述何者正確？(應選二項)

(A) 電路消耗的電功率增加
(B) 甲燈泡兩端的電壓減小
(C) 流過甲燈泡的電流減小
(D) 甲、丙燈泡亮度增加
(E) 乙燈泡亮度增加

42. 屋內照明爲家庭用電的重要部分，使用的照明光源主要有白熾燈和日光燈。下表爲四種照明光源的規格說明，下列有關照明光源的敘述何者正確？(應選二項)

規格 照明光源	電功率 (W)	光通量 (lm)	光源效率 (lm/W)	平均壽命 (小時/個)	售價 (元/個)
白熾燈泡	60	720	12	1000(約半年)	27
日光燈泡	15	750	50	6000(約3年)	235
甲日光燈管	20	1180	59	5000	32
乙日光燈管	40	3100	77.5	6000	45

(A) 就節約能源的觀點而言，使用兩根甲日光燈管優於使用一根乙日光燈管
(B) 將家中使用的白熾燈泡改用日光燈泡時，在3年內會節省購買燈泡的費用
(C) 將家中使用的白熾燈泡改用日光燈泡時，可減少熱量的產生
(D) 光源效率爲照明光源的光通量與電功率之比
(E) 照明光源的電功率愈大，光通量就愈大

<u>43-44題爲題組</u>

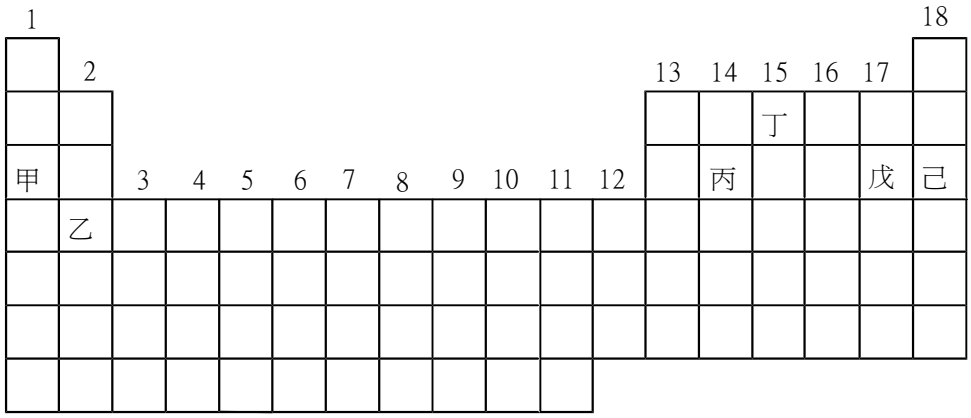

下圖爲部分的週期表，該表中標示有甲至己六個元素，根據週期表元素性質變化的規律與趨勢，回答第43-44題。

43. 甲至己六個元素中，何者最容易形成正一價的陽離子？何者最容易形成負一價的陰離子？(應選二項)

(A) 甲 (B) 乙 (C) 丙 (D) 丁
(E) 戊 (F) 己

44. 下列何種組合，因結合後各元素皆能擁有氬原子的電子數，所以能形成穩定的純物質？(應選二項)

(A) 甲、戊 (B) 乙、丙 (C) 乙、戊 (D) 丁、丁
(E) 己、己 (F) 戊、戊

45. 下列有關板塊構造學說的敘述，何者正確？(應選二項)
(A) 海溝是持續不斷產生新的海洋地殼之處
(B) 板塊構造學說主張板塊是由地殼碎裂形成的
(C) 兩板塊在中洋脊處屬相對碰撞運動，但在海溝處屬相互分離運動
(D) 台灣位於菲律賓海板塊與歐亞大陸板塊交會處，屬聚合型板塊邊界
(E) 就科學史而言，先有大陸漂移說，再有海底擴張說，最後才有板塊構造學說

46-48 題為題組

飛馬座附近的X彗星，其視星等是8.6。大明、小華、大琳、小美四人相約攜帶不同類型的望遠鏡(如下表所示)與相關天文觀測器材資料到山上觀測。回答第46-48題。

大明	小華	大琳	小美
8 公分折射式望遠鏡 焦距：800 mm 目鏡焦距：8 mm、12 mm	8 公分反射式望遠鏡 焦距：1000 mm 目鏡焦距：8 mm、10 mm	12 公分反射式望遠鏡 焦距：1200 mm 目鏡焦距：8 mm、18 mm	7 × 50 雙筒望遠鏡 物鏡直徑：50 mm

46. 已知望遠鏡放大倍率為物鏡焦距與目鏡焦距的比值，下列有關他們四人經由望遠鏡可以看到的彗星影像放大倍率的敘述，何者正確？(應選二項)
(A) 大明最大可看到8倍影像
(B) 小華最大可看到125倍影像
(C) 大琳最大可看到100倍影像
(D) 小美最大可看到7倍影像
(E) 小美最大可看到350倍影像

47. 他們四人當中，何人的望遠鏡口徑最小? 已知物鏡口徑越大，能收到的光線越多，則何人所看到的X彗星最明亮？(應選二項)

選項	口徑最小
(A)	大明
(B)	小華
(C)	大琳
(D)	小美

選項	彗星最明亮
(E)	大明
(F)	小華
(G)	大琳
(H)	小美

48. 飛馬座的 α 星的視星等是2.6，其亮度約為X彗星的多少倍？其計算方法為何？(應選二項)

選項	倍數
(A)	6.0
(B)	11.2
(C)	90
(D)	250

選項	計算方法
(E)	8.6 減 2.6
(F)	8.6 加 2.6
(G)	6 的 2.51 次方
(H)	2.51 的 6 次方

第 貳 部 分

說明：第49 至68 題，共20 題，均為單一選擇題，答對16 題或16 題以上則第貳部分即得滿分。每題選出適當的選項，標示在答案卡上。每題答對得2分，答錯不倒扣。

49-53 題為題組：

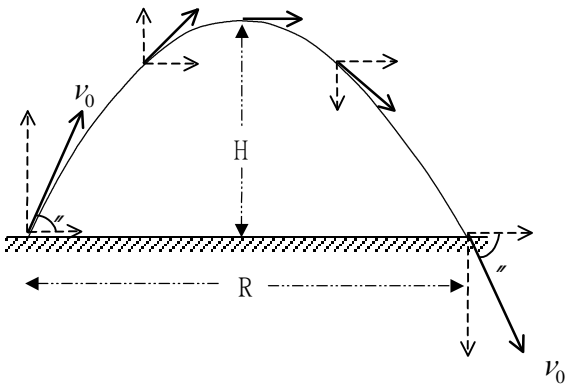

圖8

如圖8所示，在地表附近，一物體以初速度 $\vec{v}_0$ 被拋射至空中。如果只受到地球的重力作用，則拋射體的運動軌跡必為一條拋物線，H為其最大高度，R為水平射程。在拋物線路徑上，實線的箭頭向量，代表拋射體在該處的實際速度，向量 --> 代表水平速度分量，向量 ⇣ 或 ⇡ 代表鉛直速度分量。圖8中的〃代表初速度 $\vec{v}_0$ 與水平面的夾角，稱為拋射仰角，而 v_0 則代表 $\vec{v}_0$ 的大小(即量值)，稱為初速。

拋射體受到的地球重力加速度，係沿鉛直方向向下，因此其鉛直速度的大小，在上升過程中，每秒約減少10 m/s，而在下降過程中，每秒約增加10 m/s，但其水平速度則到處都相同。拋射體在軌跡頂端時，鉛直速度為零，故其速度等於水平速度。

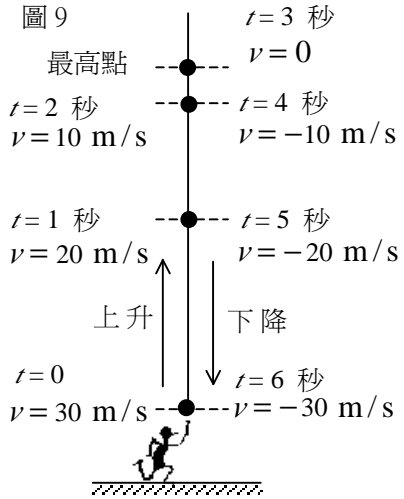

圖9

鉛直上拋的拋射體，沿一垂直線上下運動，其水平速度恆為零。當初速為30 m/s時，此拋射體在垂直線上的位置、時間 t 和速度 v，如圖9所示。

依據以上敘述及圖示，並假設小石頭只受到地球的重力作用，回答第49-53題。

49. 以相同初速自地面拋射一小石頭，則下列敘述何者正確？
(A) 無論拋射仰角是多少，小石頭上升過程所經歷的時間都會與下降過程相同
(B) 無論拋射仰角是多少，小石頭在最高點的加速度都會等於零
(C) 無論拋射仰角是多少，小石頭在最高點的速度都會相同
(D) 拋射仰角愈大時，小石頭上升的最大高度會愈小
(E) 拋射仰角愈大時，小石頭所受的力會愈大

50. 初速為12 m/s、拋射仰角為60°的小石頭，在最高點的速度大小為多少m/s？
(A) 3 (B) 6 (C) 9 (D) 12 (E) 15

51. 由地面上拋、初速為12 m/s的一小石頭，落地時的速度大小為多少m/s？
(A) 3 (B) 6 (C) 9 (D) 12 (E) 15

52. 以25 m / s的初速鉛直上拋的一小石頭，上升至最高點經歷的時間約爲多少秒？
(A) 1　(B) 1.5　(C) 2　(D) 2.5　(E) 3

53. 當重力加速度爲g時，初速爲零的自由落體沿鉛直方向下落的距離d與時間t的關係爲 $2d = gt^2$。若以60°的拋射仰角，由地面拋出一小石頭，經過4秒後著地，則小石頭上升的最大高度爲多少公尺？(g以$10\ \mathrm{m/s^2}$計)
(A) 5　(B) 10　(C) 15　(D) 20　(E) 25

54.

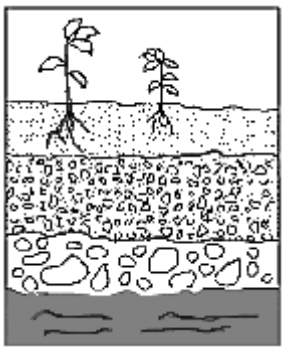

圖10

圖10爲一土壤發育剖面圖，其中哪一層含有最多的有機物質？
(A) 甲層
(B) 乙層
(C) 丙層
(D) 丁層

55-56題爲題組：
閱讀下面取自報紙的短文，回答第55-56題。

據研究，氣候環境不穩定之變動是颱風形成之要因之一。產業升級增加二氧化碳之排放，隨之地球溫室效應的增強，是導致大氣不穩的原因之一。
過去一百年，地球整體表面的平均氣溫，大致每年上升攝氏0.005度，據研究，其主因爲大氣中「溫室效應氣體」之二氧化碳、甲烷、氟氯碳化合物等濃度的增加。
因爲地球溫室效應，導致大氣與海水的溫度皆上升，使得大氣與海水之間的熱與水分的循環量起微妙變化。如此，大氣之流動亦會變化。近幾年世界各地頻繁發生之多雨、颱風、洪災、乾旱、異常低溫等「異常氣象」，溫室效應亦爲原因之一。
溫室效應對河川、沿海水域之水文環境的影響，亦不可忽視。氣溫一增高，則水分的蒸發散量亦會增加，河川之流量會減小，直接影響整體水資源的開發利用；地表溫度上升會導致動植物、浮游生物更加繁殖，下水道亦會增加臭味；與沿海因高潮位產生海水倒灌之海岸災害等。
總之，漠視「地球溫室效應」對氣候環境變動的影響，會增加自然環境對人類的反撲力量。這可能是大家痛定思痛此次洪水災害之相關問題時，常忽略、卻應加以省思的重要課題。

55. 依據此短文之描述，下列有關溫室效應的敘述何者正確？
(A) 溫室效應只造成地球的平均氣溫的增加，不會引起其他效應
(B) 本文所指的溫室效應氣體是二氧化氮、氯氣、甲烷等三種氣體
(C) 溫室效應是防災科技必須重視的課題之一
(D) 地表溫度上升會造成空氣中水氣含量的減少

56. 若僅考慮溫室效應，且西元2000年地球的平均氣溫是15℃，那麼西元1900年時的地球平均氣溫爲何？
(A) 10℃　(B) 14.5℃　(C) 15.5℃
(D) 20℃　(E) 資料不足，無法估計

57-58題爲題組：

科學家認爲「溫室效應」是維持地球表面溫度的重要過程，是今天的生物圈得以存在的主因之一。太陽的輻射主要以可見光與紫外線通過大氣，照射地球，使得地表變熱。這些熱能會以紅外線的形式再釋回到大氣中，其中一部份逸散到外太空，但大部分的熱輻射會被大氣層中微量的「溫室效應氣體」所吸收，使得地表維持溫暖，稱爲地球的「溫室效應」。

常見的溫室效應氣體有水蒸氣、二氧化碳、甲烷等。人類活動對大氣中水蒸氣的總量影響有限，但工業革命後，人類活動使大氣中二氧化碳、甲烷及氮氧化物的存量明顯增加，造成「全球增溫」現象。爲了比較溫室效應氣體對目前全球增溫現象的影響，科學家通常引用「溫室效應指數」，以二氧化碳爲相對標準，估算定壓下每單位體積的氣體所吸收的紅外線輻射量。表1列有(A)至(I)共九種氣體在大氣中的體積百分比，及其溫室效應指數。根據表1，回答第57-58題。

表 1

選項	物質	大氣中的含量(體積百分比)	溫室效應指數
(A)	N_2	78	0
(B)	O_2	21	0
(C)	H_2O	1	0.1
(D)	CO_2	0.03	1
(E)	CH_4	2×10^{-4}	30
(F)	N_2O	3×10^{-5}	160
(G)	O_3	4×10^{-6}	2000
(H)	CCl_3F	2.8×10^{-8}	21000
(I)	CCl_2F_2	4.8×10^{-8}	25000

57. 表1中(A)至(I)九種氣體，哪一種氣體的分子，平均吸收紅外線的能力最大？

58. 根據表1的數據，下列有關地球「溫室效應」與「全球增溫」的敘述，何者正確？
(A) 溫室效應氣體直接吸收來自太陽的可見光，維持地表的溫度
(B) 地球的溫室效應主要是人類大量燃燒各種化石燃料造成的
(C) 二氧化碳是對溫室效應總貢獻最大的溫室效應氣體
(D) 氣體分子中的原子數越多，溫室效應指數越高
(E) 水蒸氣不是導致目前全球增溫的主要物質

59.

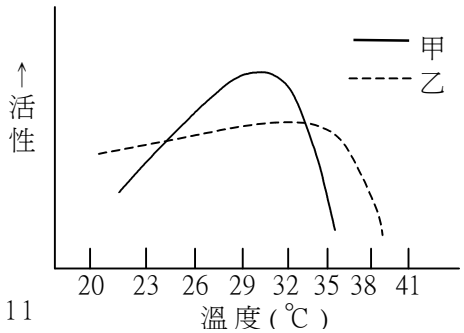

圖11

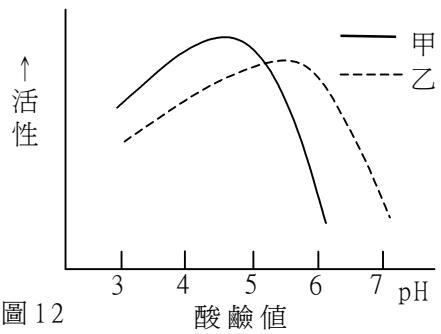

圖12

酵素在生化反應時，其活性會受到反應時的環境影響。現有甲、乙兩種性質相似的酵素，爲了要比較兩者對溫度及酸鹼值的容忍程度(即仍保持有活性的範圍)的差異，而作了活性測定，結果如下。圖11是測定溫度對酵素活性之影響；圖12是在30℃狀態下，測定酸鹼值(pH值)對酵素活性之影響。

根據兩圖中測定酵素活性之結果，下列敘述何者正確？
(A) 甲酵素對溫度的容忍程度較乙酵素高
(B) 甲酵素活性最佳的溫度較乙酵素高
(C) 在pH值6-7之環境下，甲酵素活性較乙酵素高
(D) 在pH值6-7之環境下，甲酵素幾乎測不到活性

60.

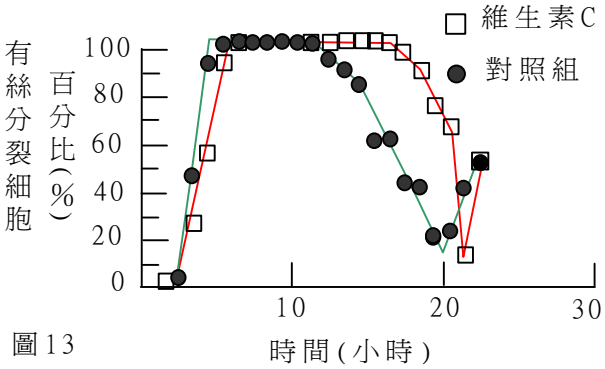

圖13

癌細胞是一種不斷分裂的異常細胞。某科學家探討維生素C對癌細胞生長的影響，在癌細胞培養液中加入維生素C，再於不同時間計算正在進行有絲分裂的細胞百分比(%)，結果如圖13。依據實驗結果，下列有關維生素C的作用，何者正確？(對照組細胞不加維生素C)
(A) 可有效抑制癌細胞進入有絲分裂期
(B) 使癌細胞無法完成有絲分裂
(C) 使癌細胞的有絲分裂期提前完成
(D) 延長癌細胞進行有絲分裂的時間

61-62題爲題組：

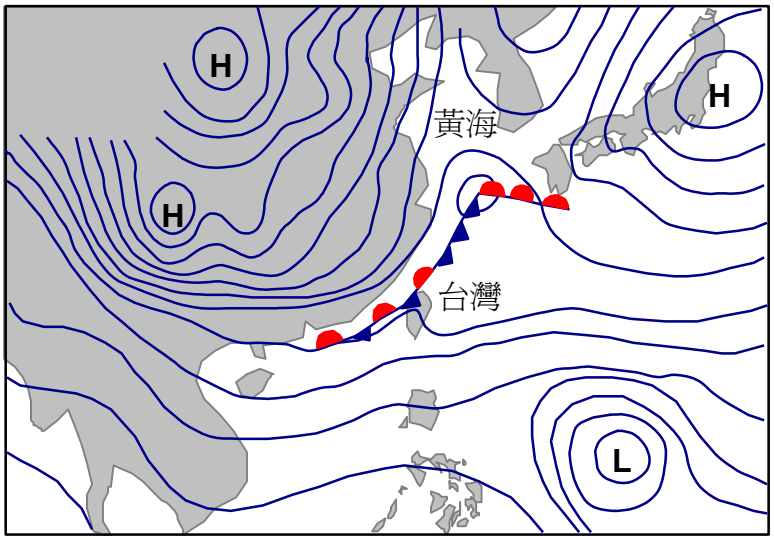

下圖是一張民國90年11月6日的東亞地區地面天氣圖，回答第61-62題。

61. 下列對該日台灣天氣的描述，何者正確？
(A) 台灣受到冷鋒影響，溫度大幅下降
(B) 台灣受到暖鋒影響，天氣晴朗炎熱
(C) 受到滯留鋒影響，台灣北部和東北部局部有雨
(D) 台灣受到熱帶低壓環流影響，天氣炎熱且南部局部有雨
(E) 受到台灣東北方冷、暖鋒交集處的高氣壓影響，全台灣有雨

62. 根據天氣預報，同年11月7日位於大陸的高壓將持續增強，並快速向東移動進入黃海，則當天台灣可能爲何種天氣？
(A) 暖鋒抵達台灣，氣溫下降
(B) 冷鋒抵達台灣，氣溫快速回升
(C) 受到冷氣團影響，溫度大幅下降
(D) 台灣受到熱帶低壓環流影響，天氣炎熱

63-65題爲題組：

西元1808年，道耳吞提出原子說，主張物質是由原子所組成，其後，亞弗加厥提出分子的概念。然而原子與分子到底有多大？究竟一克的氫氣有多少個原子？用現在的說法，一莫耳的原子或分子是多少？這個問題，早已由美國著名的政治家也是科學家富蘭克林，在西元1773年寫給朋友的一封信中提及。他曾將一茶匙的油倒在湖面上，發現油會迅速擴張，直到蓋住約半畝的湖面就不再擴張了。

假設油分子的形狀是正立方體，此實驗中一茶匙油的體積約爲5.0立方公分，半畝湖面的面積約爲 2.0×10^{7} 平方公分，油的密度約爲0.95克/立方公分，回答第63-65題。

63. 假設覆蓋在湖面的油層只有一個分子厚，則一個油分子的大小約爲多少埃？
(1埃=10^{-8}公分)
(A) 10^{-2} (B) 10^{-1} (C) 10^{0} (D) 10^{1} (E) 10^{2}
(F) 10^{3} (G) 10^{4} (H) 10^{5}

64. 湖面上約有多少個油分子？
(A) 10^{20} (B) 10^{21} (C) 10^{22} (D) 10^{23} (E) 10^{24}

65. 假設油分子的質量爲每莫耳200克，根據富蘭克林的觀察作估算，下列何者最接近一莫耳油中所含分子的數目？
(A) 10^{20} (B) 10^{21} (C) 10^{22} (D) 10^{23} (E) 10^{24}

66-

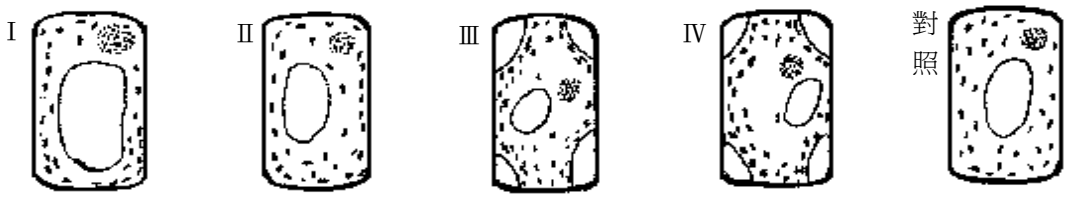

67題爲題組：

某生在進行水蘊草葉片觀察時，作了以下的處理：玻片Ⅰ加入一滴水；玻片Ⅱ加入一滴1％鹽水、玻片Ⅲ加入一滴5％鹽水、玻片Ⅳ加入一滴10％糖水。然後蓋上蓋玻片靜置5分鐘後，在顯微鏡下觀察；爲便於觀察出其差異，另取一片未處理的葉片作爲對照組。他觀察水蘊草葉肉細胞形狀，並繪圖記錄構造的變化，結果如以下圖示，其中Ⅲ及Ⅳ顯示的是細胞膜與細胞壁分離的現象。回答第66-67題。

66. 根據實驗結果，下列敘述何者正確？
甲、玻片Ⅰ之處理對植物細胞沒有影響
乙、玻片Ⅱ之處理對植物細胞沒有影響
丙、玻片Ⅲ及Ⅳ之處理使細胞質體積減小
丁、植物細胞因爲有細胞壁，故其外形不受溶液濃度影響

(A) 甲乙 (B) 丙丁 (C) 乙丙丁 (D) 只有丁

67. 根據實驗結果，下列敘述何者正確？
(A) 水對水蘊草葉肉細胞而言是等張溶液
(B) 1%鹽水對水蘊草葉肉細胞而言是等張溶液
(C) 5％鹽水及10％糖水對水蘊草葉肉細胞而言都是低張溶液
(D) 水蘊草葉肉細胞內之鹽濃度比5％鹽水中的鹽濃度高

68. 在育嬰房中，三個嬰兒被弄混了，院方緊急驗了嬰兒父母親及嬰兒的血型，結果如下表：

父母	血型
Ⅰ	B × AB
Ⅱ	A × O
Ⅲ	B × B

嬰兒	血型
甲	O
乙	AB
丙	A

下列嬰兒與父母的配對，何者正確？

選項	配對		
	嬰兒甲	嬰兒乙	嬰兒丙
(A)	父母Ⅰ	父母Ⅱ	父母Ⅲ
(B)	父母Ⅲ	父母Ⅰ	父母Ⅱ
(C)	父母Ⅱ	父母Ⅲ	父母Ⅰ
(D)	父母Ⅱ	父母Ⅰ	父母Ⅲ

九十一學年度學科能力測驗(補考)社會及自然考科選擇題答案

91.05.01

社會								自然							
題號	答案	題號	答案	題號	答案	題號	答案	題號	答案	題號	答案	題號	答案	題號	答案
1	C	21	B	41	B	61	C	1	A	21	B	41	AD	61	C
2	D	22	C	42	D	62	A	2	B	22	A	42	CD	62	C
3	C	23	D	43	C	63	B	3	C	23	A	43	AE	63	D
4	B	24	B	44	A	64	D	4	E	24	D	44	CF	64	A
5	D	25	C	45	A	65	A	5	E	25	A	45	DE	65	C
6	D	26	A	46	B	66	C	6	B	26	C	46	BD	66	C
7	A	27	D	47	D	67	D	7	E	27	A	47	DG	67	B
8	D	28	C	48	D	68	C	8	B	28	B	48	DH	68	B
9	B	29	B	49	A	69	D	9	D	29	C	49	A		
10	D	30	C	50	B	70	B	10	C	30	D	50	B		
11	A	31	D	51	C	71	D	11	A	31	C	51	D		
12	B	32	A	52	D	72	A	12	A	32	B	52	D		
13	D	33	A	53	A	73	C	13	E	33	D	53	D		
14	A	34	B	54	B	74	D	14	B	34	C	54	A		
15	C	35	B	55	B	75	D	15	B	35	A	55	C		
16	A	36	C	56	B	76	C	16	B	36	C	56	B		
17	B	37	B	57	D	77		17	A	37	A	57	I		
18	C	38	A	58	A	78		18	B	38	C	58	E		
19	A	39	B	59	B	79		19	B	39	CE	59	D		
20	C	40	D	60	C	80		20	D	40	CE	60	D		